Ämnesprov, läsår 2015/2016

Matematik

Delprov G

Årskurs

3

Elevens namn och klass/grupp

Prov som återanvänds av Skolverket omfattas av sekretess
enligt **17 kap. 4 § offentlighets- och sekretesslagen**.
Detta prov återanvänds av Skolverket t.o.m. **2019-06-30**.

Allgot.se

Skapa lektioner, planeringar och material på **Allgot.se** – eller välj bland alla *tiotusentals* färdiga dokument som andra lärare skapat.

1.

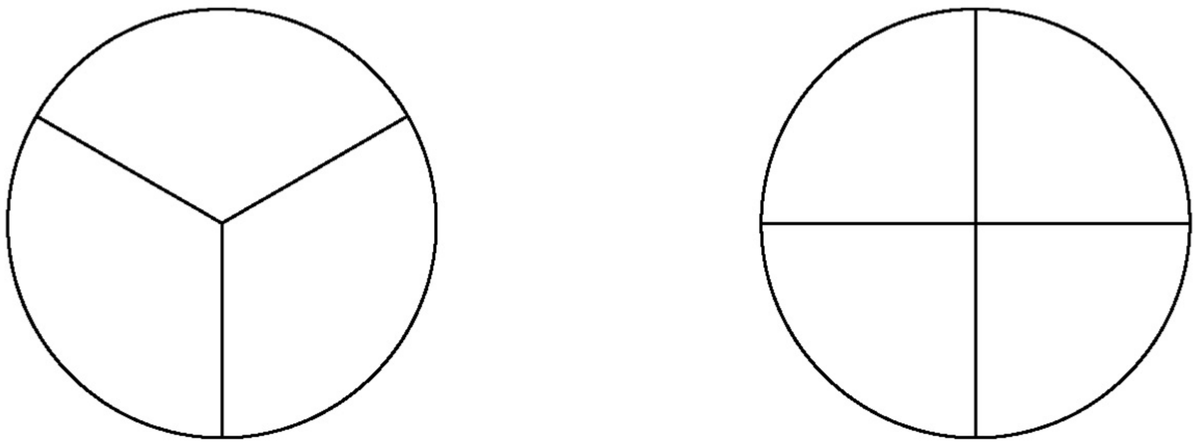

Här är två tårtor som är delade i bitar.

a) En av tårtorna har *störst* bitar. Måla *en* av bitarna i den tårtan.

b) Hur stor del av tårtan har du målat?

Svar: _____

2.

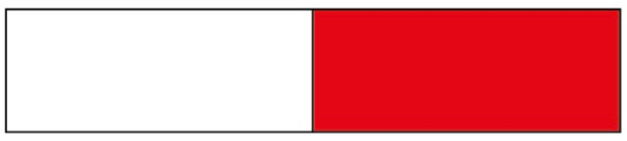

a) Hur stor del av rektangeln är röd?

_____

b)

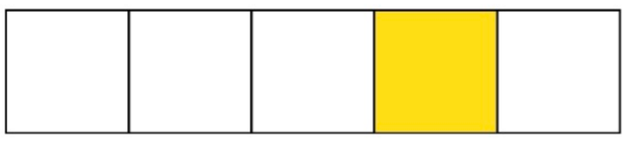

Hur stor del av rektangeln är gul?

_____

c)

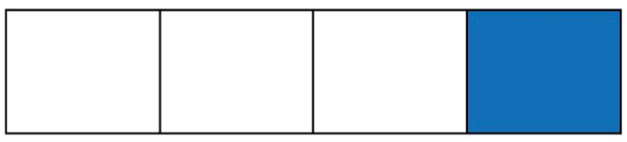

Hur stor del av rektangeln är blå?

_____

Allgot.se

Skapa lektioner, planeringar och material på **Allgot.se** – eller välj bland alla *tiotusentals* färdiga dokument som andra lärare skapat.

3.

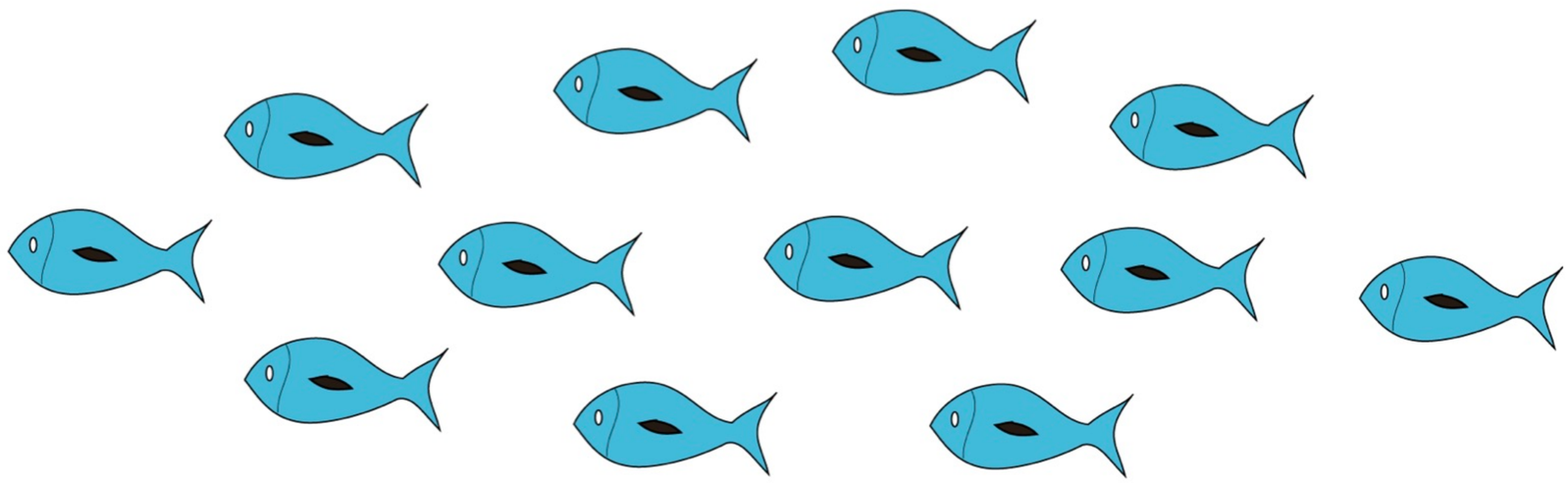

a) Det är 12 fiskar. Ringa in hälften av fiskarna.

b)

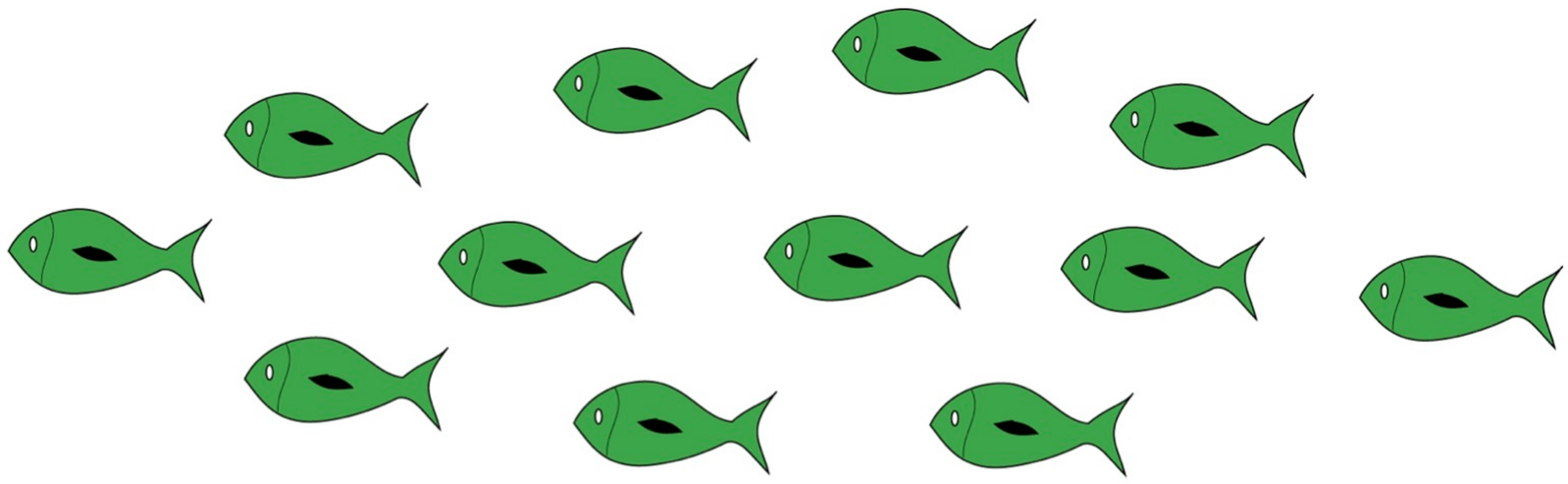

Det är 12 fiskar. Ringa in en fjärdedel av fiskarna.

4.

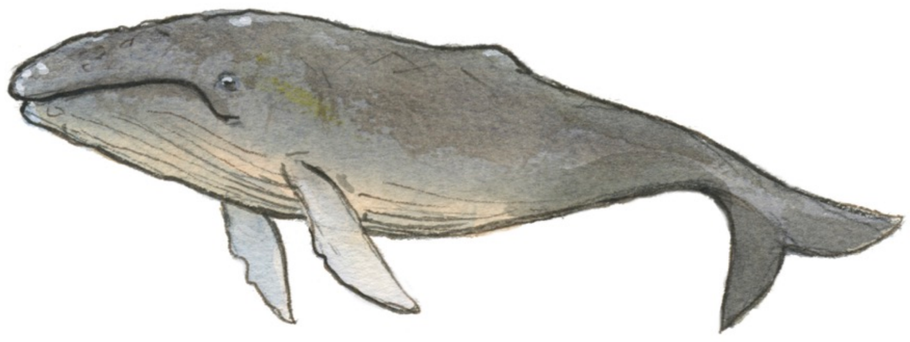

En val kan bli 18 meter lång.
En nyfödd unge är en tredjedel så lång.
Hur lång är ungen när den är nyfödd?
Visa hur du löser uppgiften och skriv svar.

Svar: _____

Allgot.se

Skapa lektioner, planeringar och material på **Allgot.se** – eller välj bland alla *tiotusentals* färdiga dokument som andra lärare skapat.

5. a) $\frac{8}{2} =$ _____ b) $\frac{20}{4} =$ _____

c) $\frac{18}{3} =$ _____ d) $\frac{50}{10} =$ _____

6. a) $2 \cdot 9 =$ _____ b) $3 \cdot 5 =$ _____

c) $4 \cdot 4 =$ _____ d) $2 \cdot 40 =$ _____

7. a) 15 = _____ + 8 b) 7 + 3 = _____ + 4

c) 17 – _____ = 10 d) 12 = _____ – 5

Allgot.se

Skapa lektioner, planeringar och material på **Allgot.se** – eller välj bland alla *tiotusentals* färdiga dokument som andra lärare skapat.